ACTIVIDAD 1

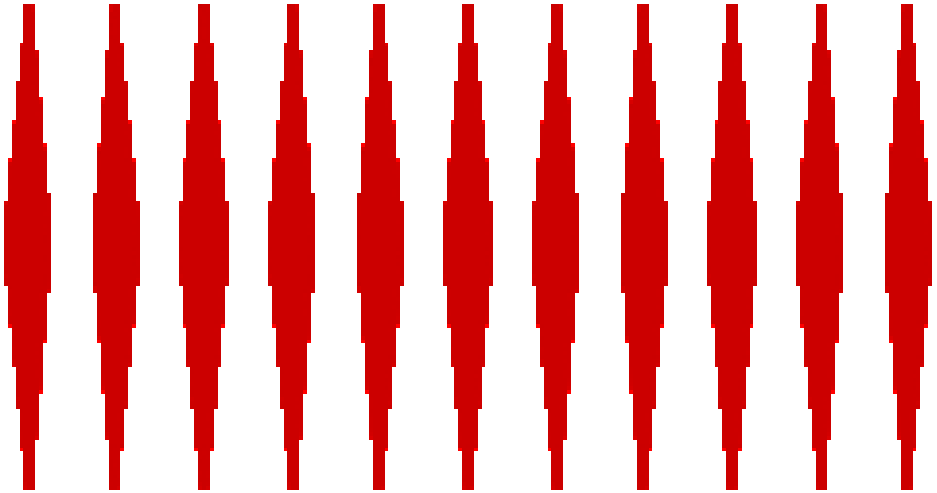

Con 11 palillos haz dos cuadrados de diferente tamaño.
Te damos una pista: los cuadrados se pueden tocar.

SOLUCIÓN:

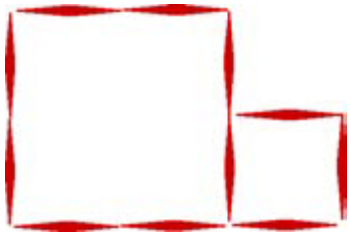

ACTIVIDAD 2

Copia estas 4 "eles"
Con estas 4 "eles" haz una "ele" mayor.

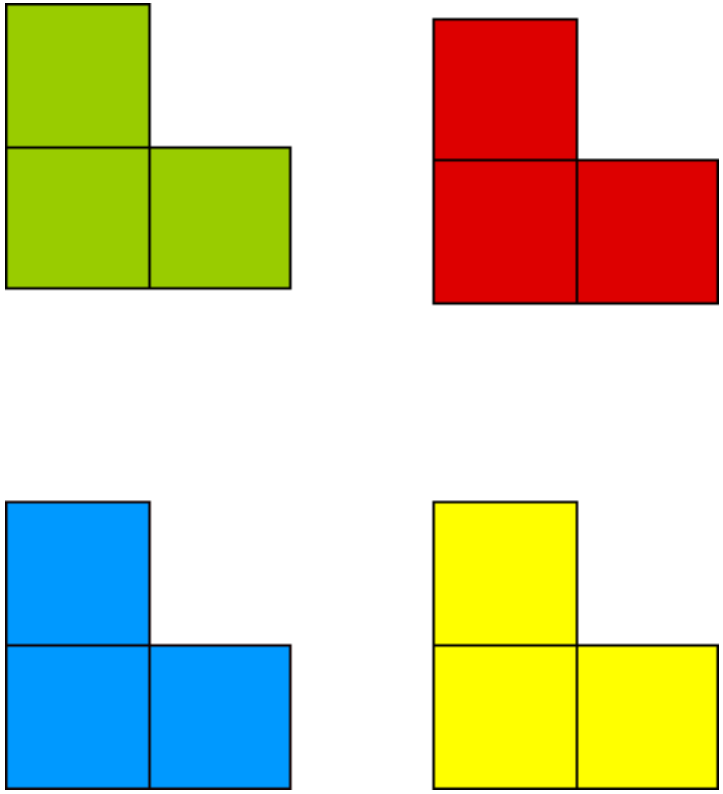

SOLUCIÓN

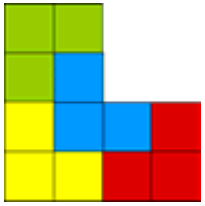

ACTIVIDAD 3

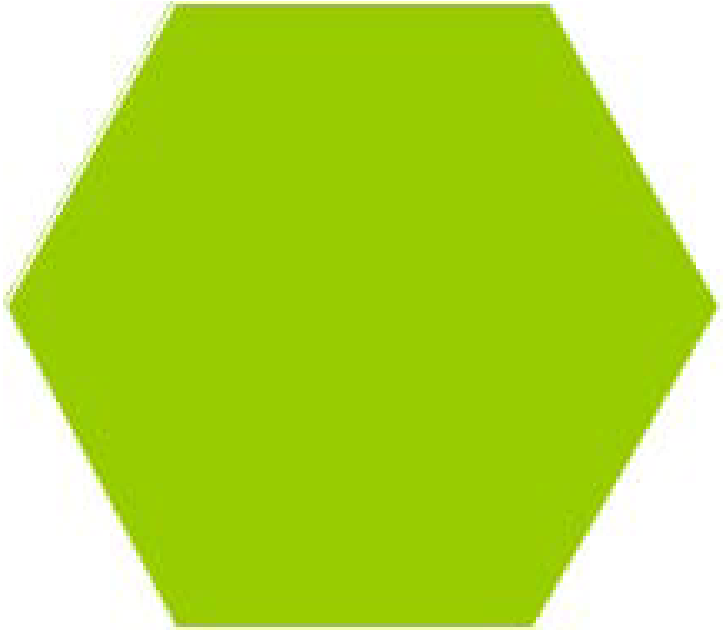

Divide esta figura en 6 partes.
Todas deben tener la misma forma y el mismo tamaño.

SOLUCIÓN:

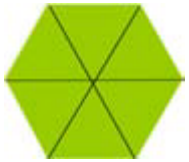

ACTIVIDAD 4

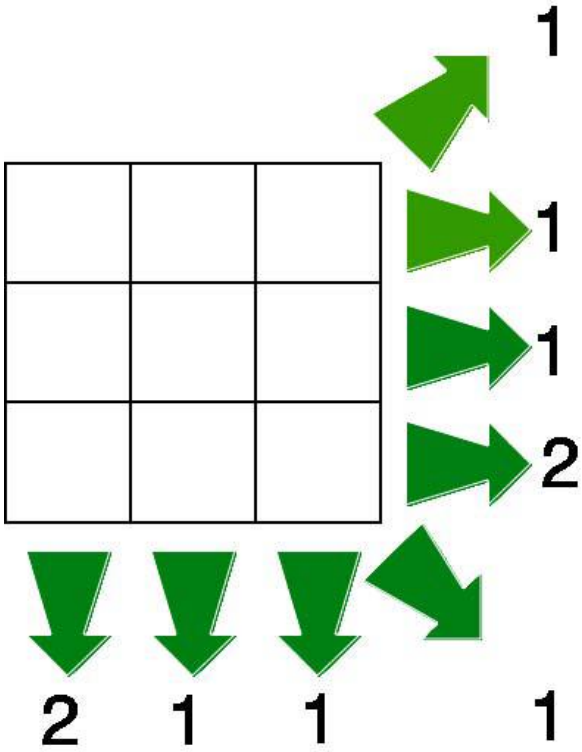

Coloca sobre este cuadro 4 fichas. Los números de al lado indican el número de fichas que hay a cada fila, columna y diagonal.

SOLUCIÓN:

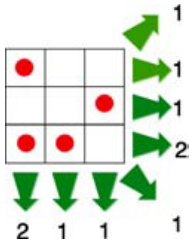

ACTIVIDAD 5

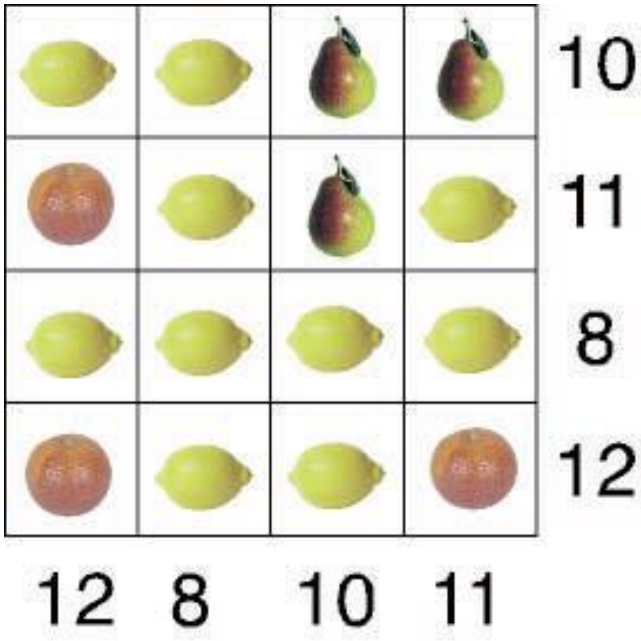

Calcula el valor del limón, de la pera y de la mandarina.

SOLUCIÓN:

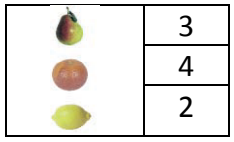